Prénom : ..... Date : .....

9. Les angles

Révisions

1 Coche la bonne réponse.

Angle	Angle droit	Plus petit qu'un angle droit	Plus grand qu'un angle droit
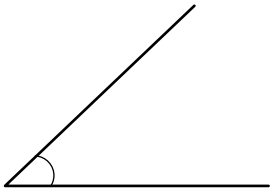	☐	☐	☐
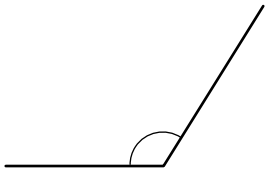	☐	☐	☐
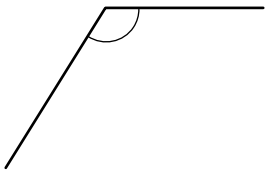	☐	☐	☐
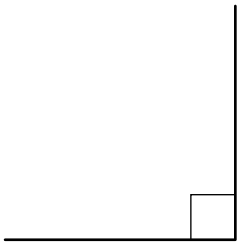	☐	☐	☐

© La Librairie des Écoles 2018

Prénom : ..... Date : .....

2 Complète avec les nombres manquants.

a)

Figure	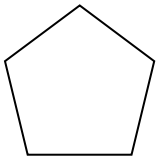	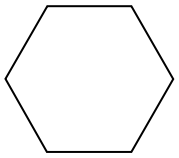	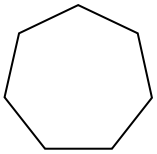
Nombre de côtés			
Nombre d'angles			
Nombres d'angles droits			
Nombre d'angles plus petits qu'un angle droit			
Nombre d'angles plus grands qu'un angle droit			

b)

Figure	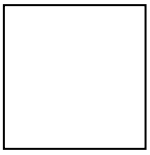	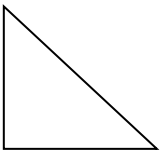	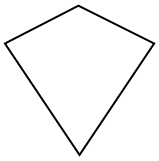
Nombre de côtés			
Nombre d'angles			
Nombres d'angles droits			
Nombre d'angles plus petits qu'un angle droit			
Nombre d'angles plus grands qu'un angle droit			

© La Librairie des Écoles 2018